# Einführung in die Multiplikation

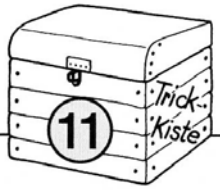


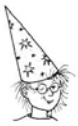

**Schreibe die Plus- und die Malaufgabe.**

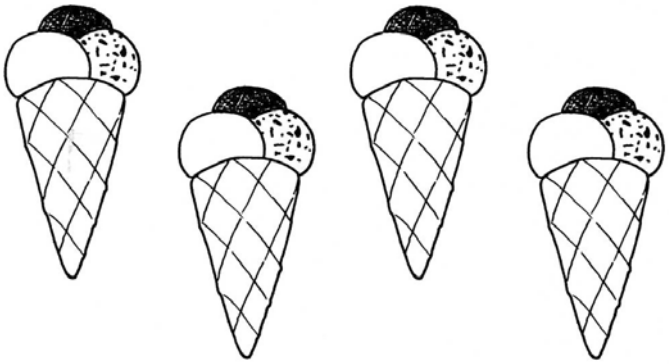

□ □ □ □ □

□ · □ = □

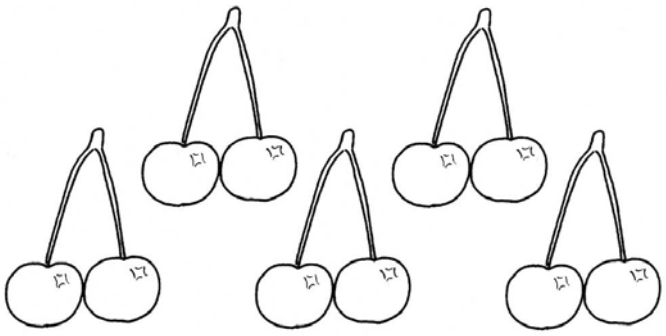

□ □ □

□ □ □

□ · □ = □

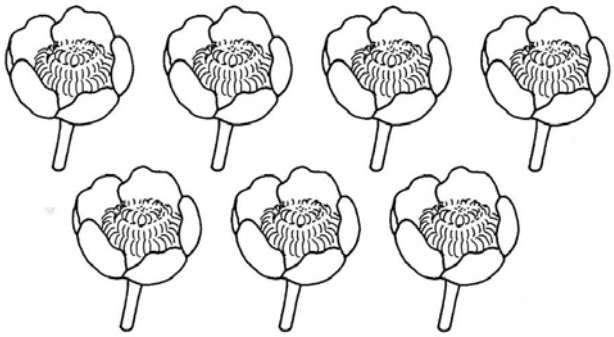

□ □ □ □

□ □ □ □

□ · □ = □

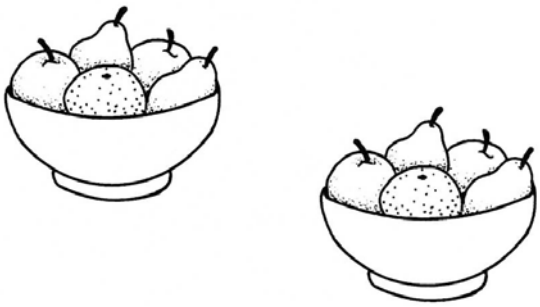

□ □ □

□ · □ = □

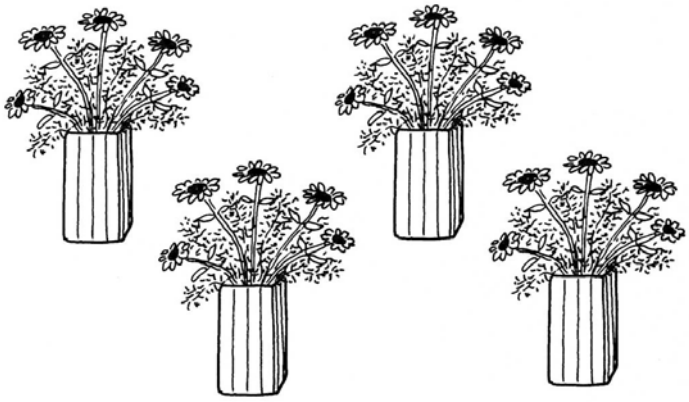

□ □ □ □ □

□ · □ = □

Nanu?

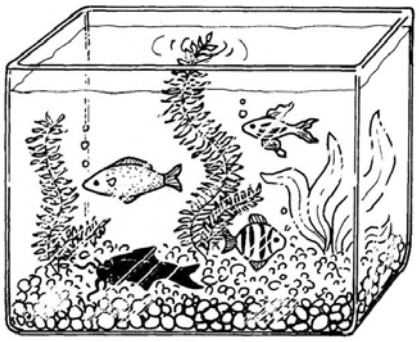

□

□ · □ = □


© Persen Verlag, Buxtehude

# Einmaleins

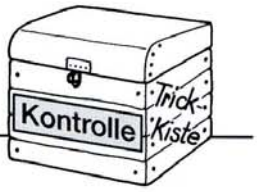


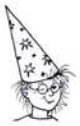

**Kannst du es?**

**1.**

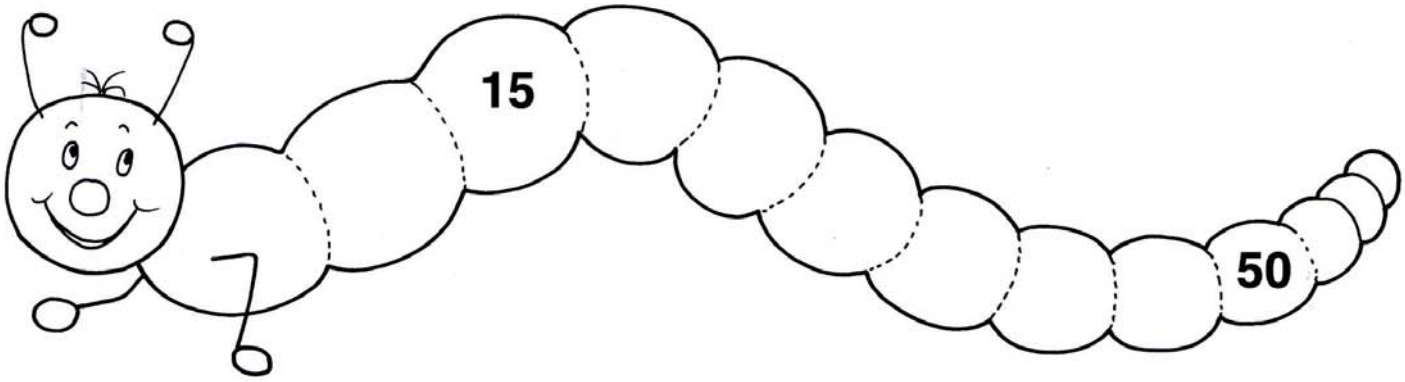

**Welche Zahlen fehlen?**

**2. Rechne aus.**

| · | 2 | 4 | 10 | 5 |
|---|---|---|---|---|
| 2 | | | | |
| 4 | | | | |
| 8 | | | | |
| 10 | | | | |
| 5 | | | | |
| 9 | | | | |
| 3 | | | | |
| 6 | | | | |
| 7 | | | | |

**3.**

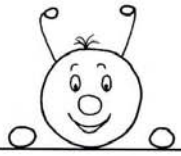

**Ayse ist 10 Jahre alt. Sie hat viele Geschwister. Der älteste Bruder ist doppelt so alt wie sie. Die jüngste Schwester ist halb so alt wie sie. Wie alt ist der Bruder? Wie alt ist die Schwester?**

Der Bruder ist ☐ Jahre alt.

Die Schwester ist ☐ Jahre alt.

© Persen Verlag, Buxtehude